www.students.ma

1 – أنشىء مماثل الشكل (F) بالنسبة للمستقيم (d) في الحالات التالية :

(1

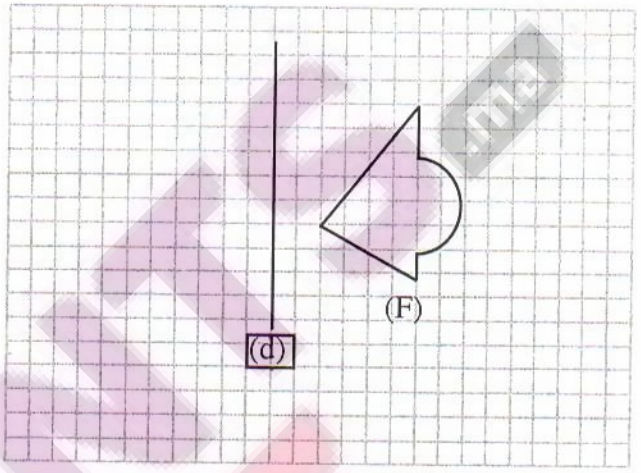

(2 –

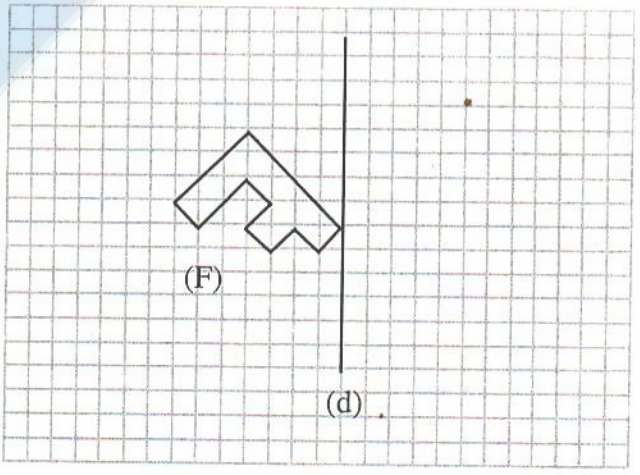

(3 .....

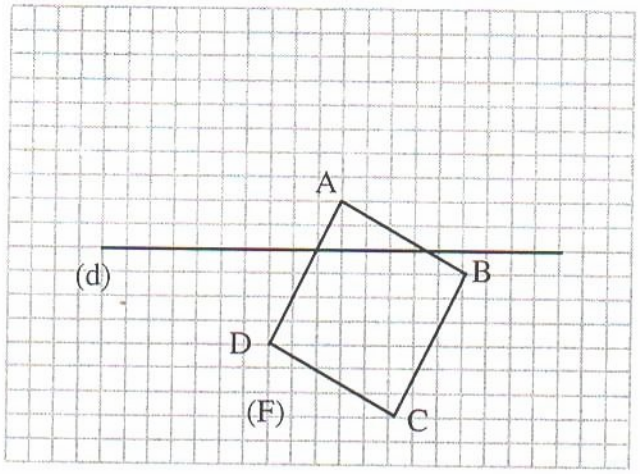

2

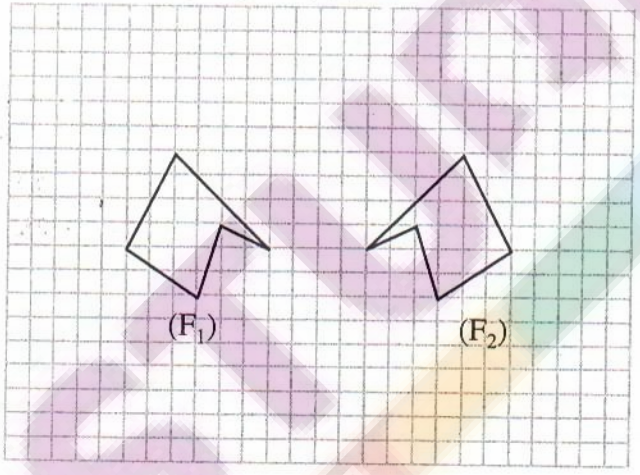

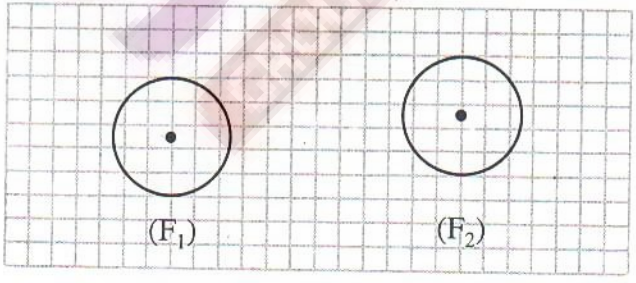

– في كل حالة من الحالتين الشكلان (F_1) و (F_2) متماثلان بالنسبة للمستقيم (d) المطلوب رسمه.

www.students.ma

www.students.ma

3

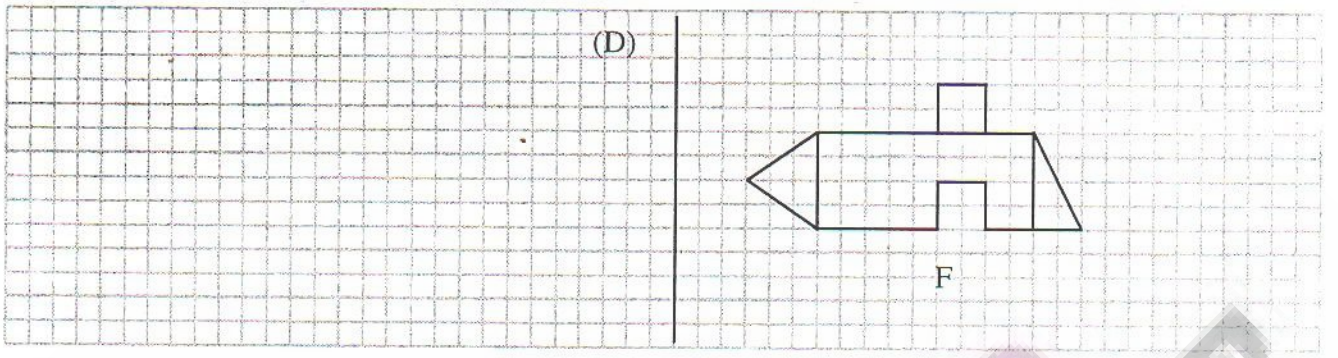

– أرسم مماثل الشكل (F) بالنسبة للمستقيم (D) .

* **4** –

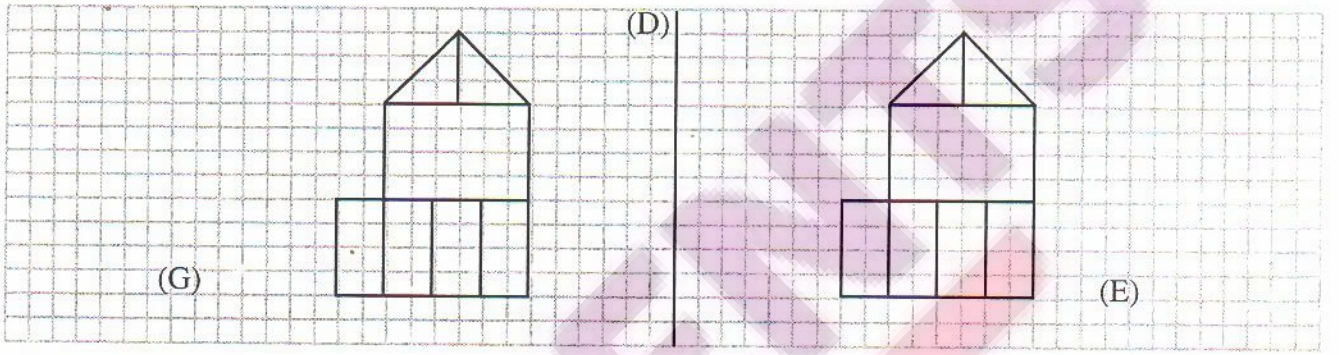

طلب الأستاذ من أحد التلاميذ رسم مماثل للشكل (G) بالنسبة للمستقيم (D) فقام مصطفى بإنجاز هذا العمل.

هل مصطفى على صواب ؟

5

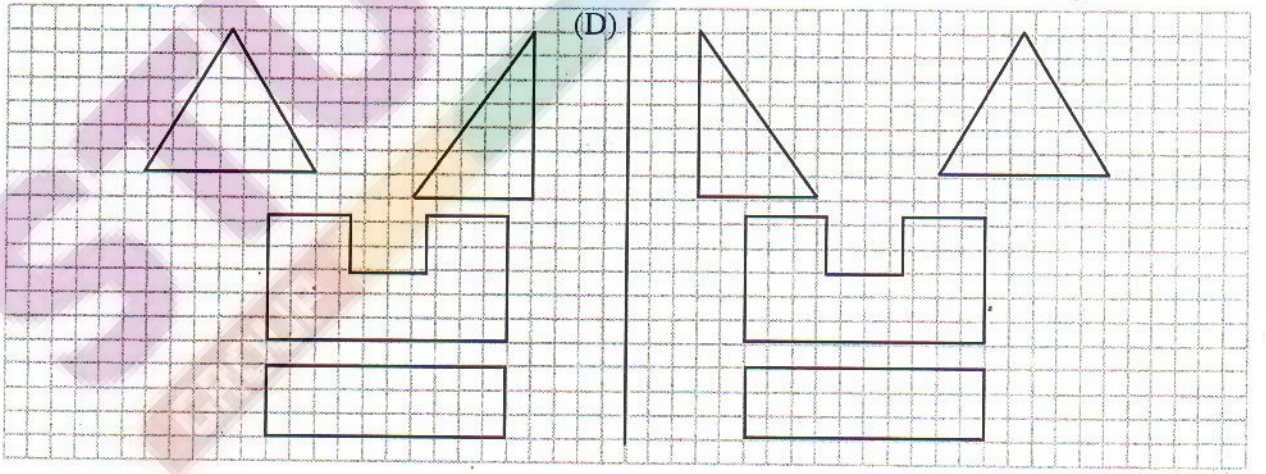

– لون الأشكال غير المتماثلة بنفس اللون بالنسبة للمستقيم (D).

www.students.ma

www.students.ma

* **6** –

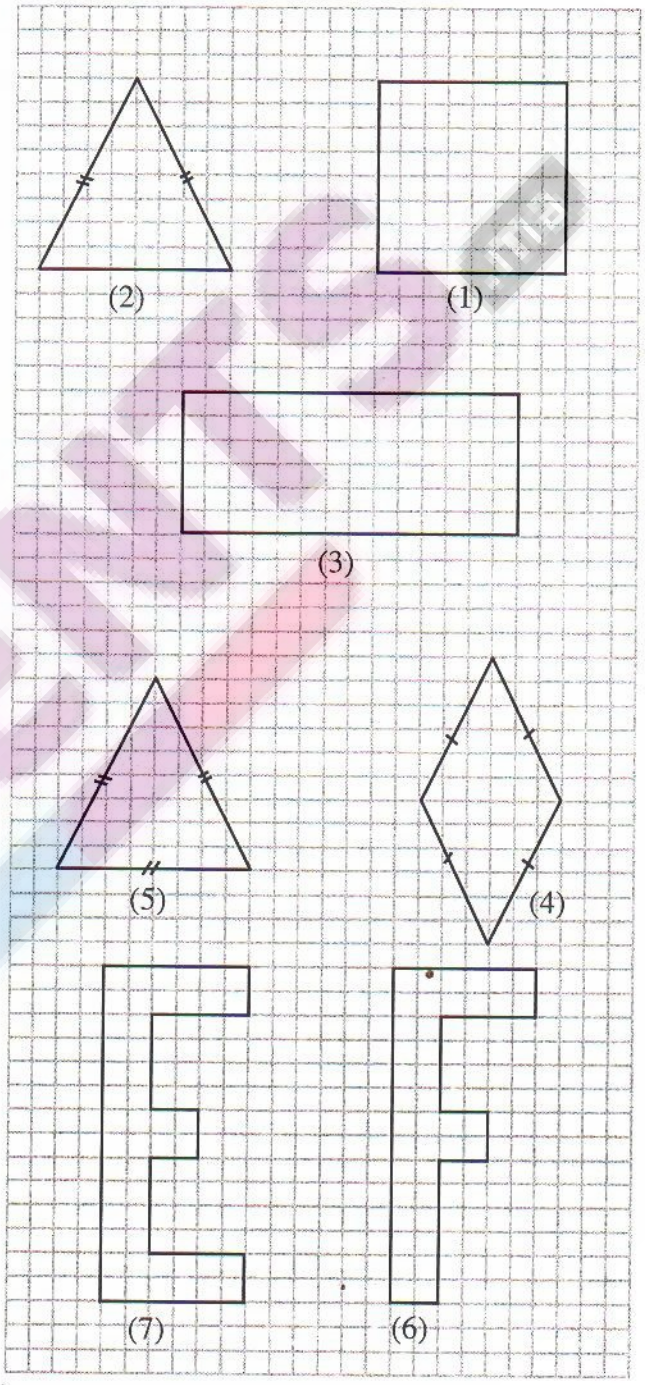

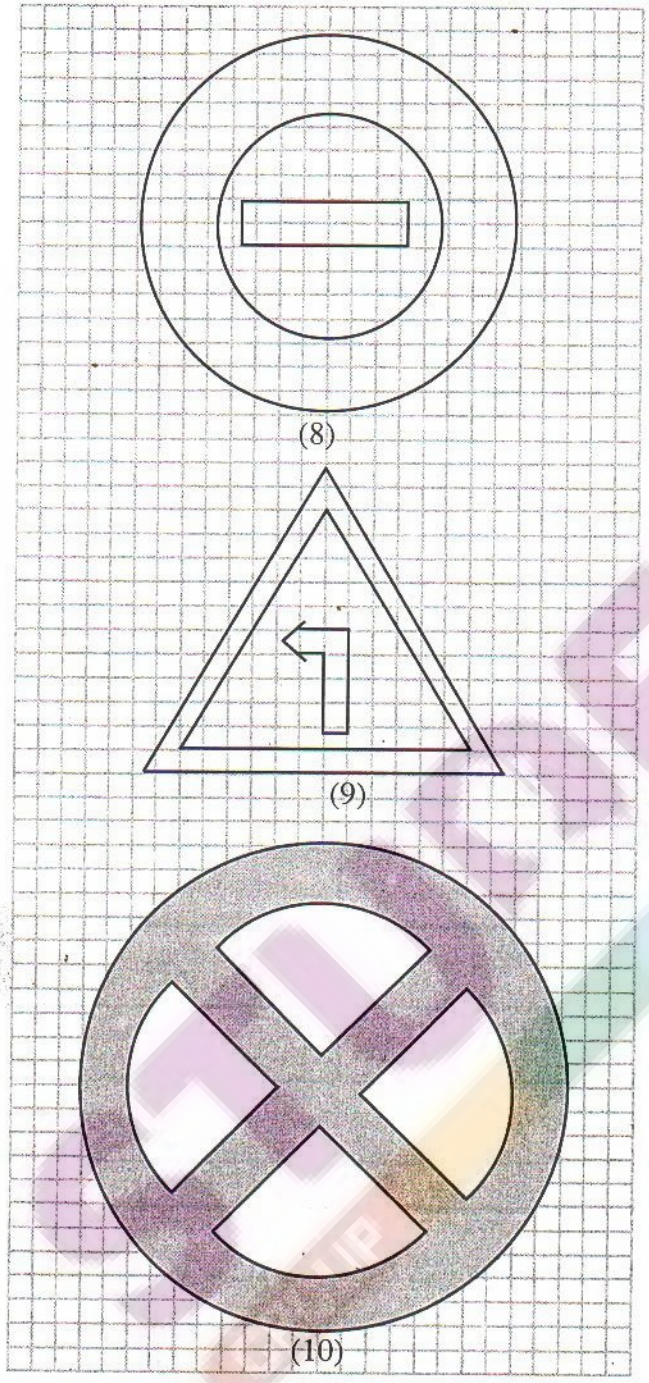

ارسم محور أو محاور تماثل كل شكل إذا توفر عليه وحدد عدد محاور كل منها.

www.students.ma